平成27年度一般選抜学力検査問題

社　　会

（ 5時間目　50分 ）

注　　意

1　問題用紙と解答用紙の両方の決められた欄に，受検番号と氏名を記入しなさい。
2　問題用紙は開始の合図があるまで開いてはいけません。
3　問題は1ページから6ページまであり，これとは別に解答用紙が1枚あります。
4　答えは，すべて解答用紙に記入しなさい。

受検番号		氏　名	

1

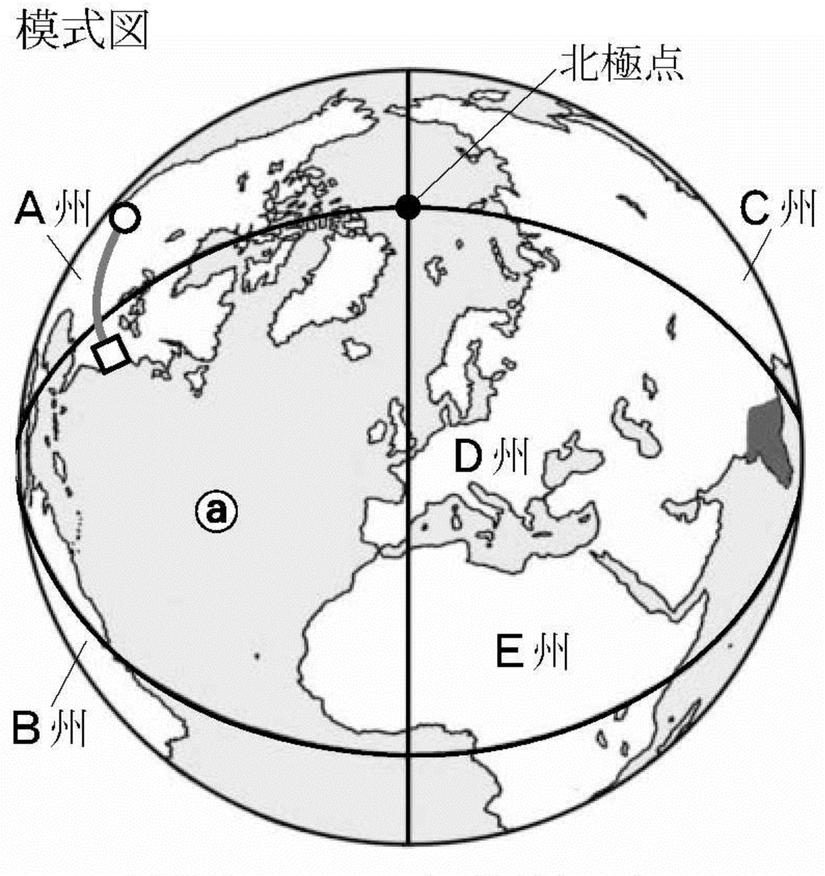

次の模式図は，地球を陸地が最も多く見えるように示したものである。これと図や表を見て，(1)～(6)の問いに答えなさい。

模式図

※●は，インドの位置を示す。

図１　A州の○―□間の断面図

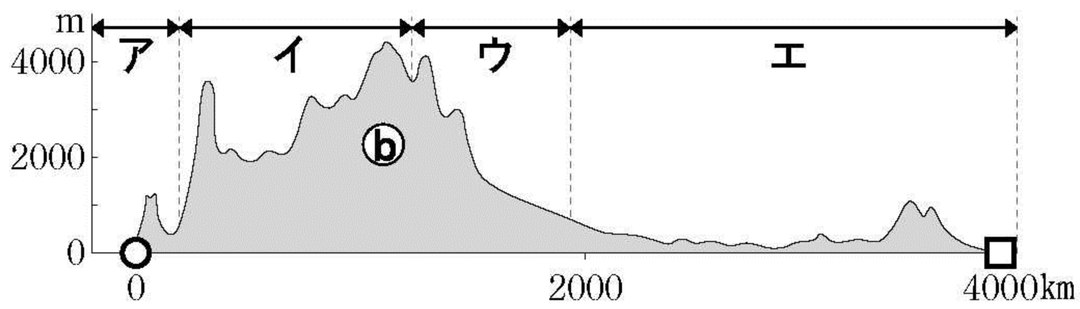

図２　気温と降水量の比較

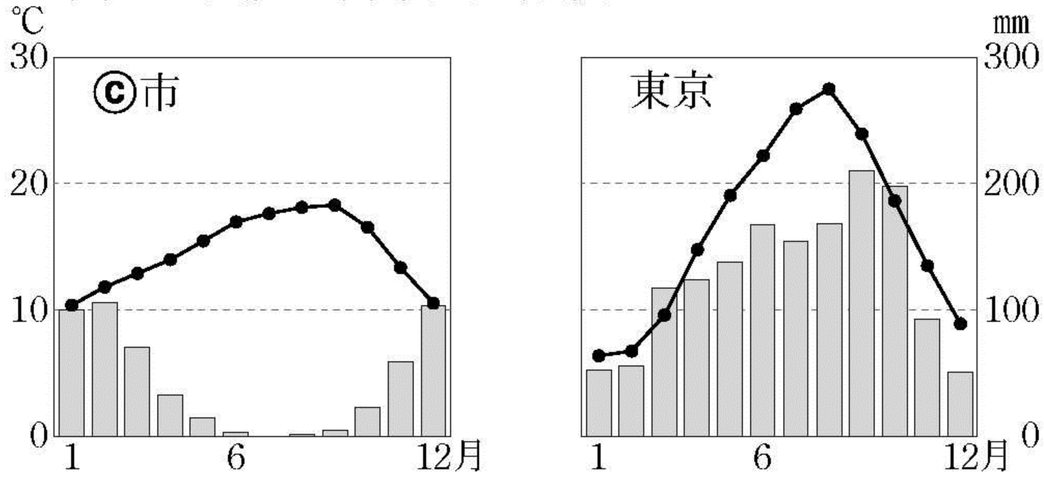

※ⓒ市と東京は，温帯に属する都市である。

（「理科年表 平成24年」から作成）

(1) ⓐは，世界の三大洋のうちの一つである。ⓐの海洋名を書きなさい。

(2) 地球の中心を通り，日本の正反対にある州を，A～E州から一つ選んで記号を書きなさい。

(3) 南極大陸をのぞいた世界の大陸のうち，模式図に**まったく表されていない大陸**の略地図を解答欄にしたがってかきなさい。ただし，**位置**や**形**，**大きさ**に注意してかくこと。

(4) 図１の**ⓑ**の山脈名を書きなさい。また，図２の**ⓒ**市は，図１の**ア**～**エ**の地域のいずれかに位置する。**ⓒ**市が位置する地域を，一つ選んで記号を書きなさい。

(5) 表は，A～C州の各州において最も人口の多い国々と，インドを比較したものである。表の**あ**～**え**から，インドを示すものを，一つ選んで記号を書きなさい。

表　主な農畜産物の国内消費量(千t)

国＼項目	米	小麦	牛肉
あ	139 600	122 500	5 495
い	93 334	81 404	1 960
う	7 928	11 200	7 810
え	3 493	32 112	11 869

（「世界国勢図会」2013/14年版などから作成）

(6)

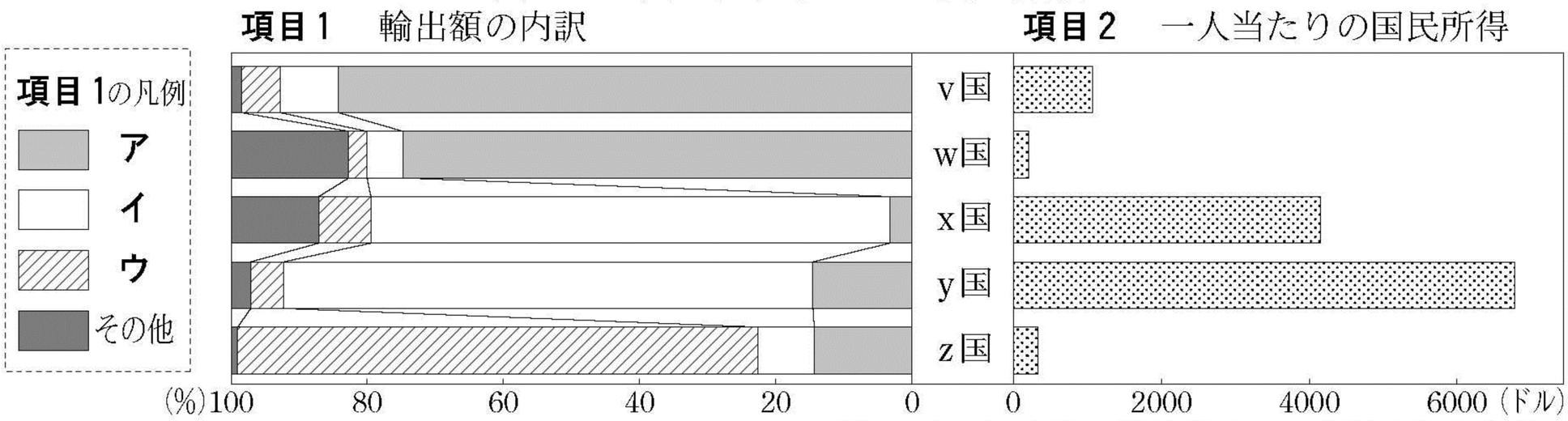

図３は，ある生徒がE州の国々から５か国を取り上げ，それらの国の特色を調べてまとめたものである。**項目１**の**ア**～**ウ**は，それぞれ原材料，食料品，工業製品のいずれかの割合を示している。工業製品の割合を示すものを，一つ選んで記号を書きなさい。また，工業製品の割合が高い国の特色を，**項目２**から読みとり，解答欄にしたがって書きなさい。

図３　E州に位置する５か国の比較

（「Data Book of The WORLD」2013年版などから作成）

2　次の地図は，久御山（くみやま）町の地形図の一部である。会話は，久御山町と秋田県の生徒の情報通信ネットワークを使った学習の様子である。これらと表を見て，(1)～(5)の問いに答えなさい。

地図　　1932年

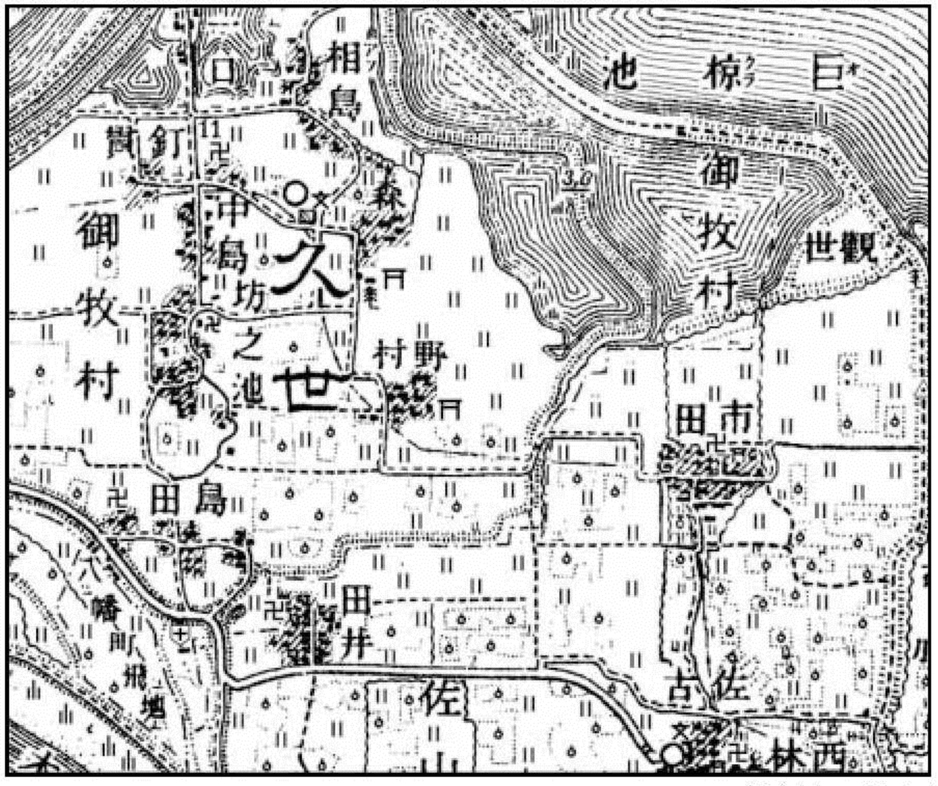

2007年

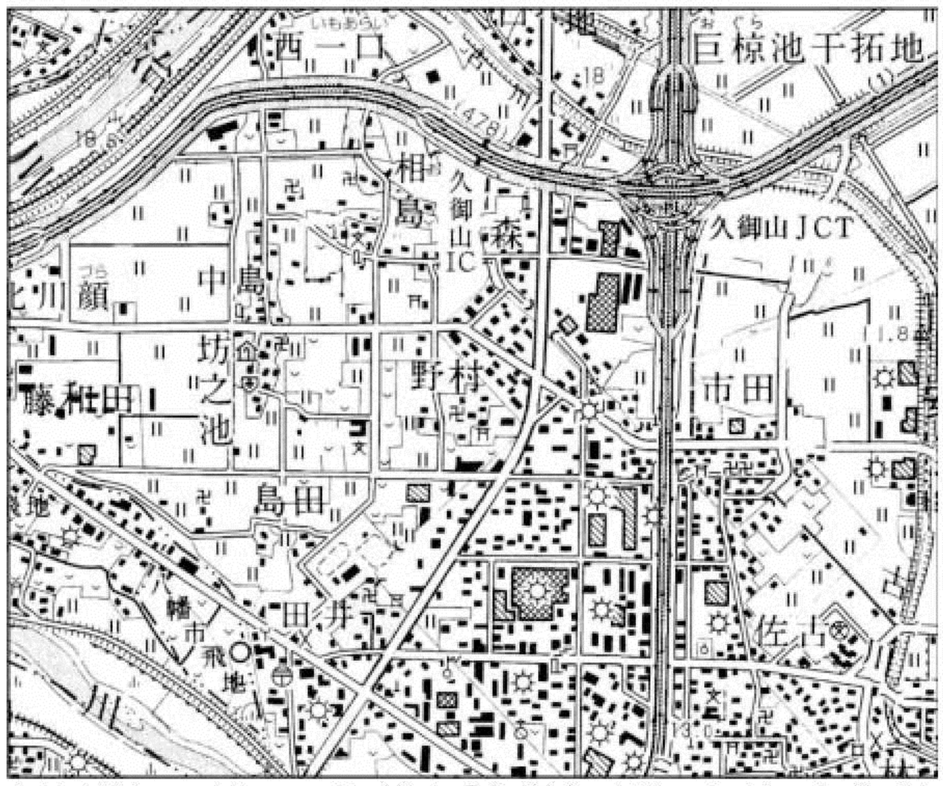

（新旧の地図は，国土地理院５万分の１地形図「京都南西部」などから作成）

会話　身近な地域の変化と特色

生徒Ａ：私の住む<u>ⓐ京都府</u>久御山町は，近畿地方に位置しています。まずは，二枚の地図を見てください。新たにできた［　X　］沿いに，工場がたくさんできているのが分かりますか。

生徒Ｂ：よく分かります。Ａさんの町の変化は他にもありますか。

生徒Ａ：<u>ⓑ近郊農業</u>がさかんになっています。巨椋（おぐら）池の干拓地にできた［　Y　］では，冬になるとその土地を利用して，ほうれんそうなどの栽培が行われています。

生徒Ｂ：近郊農業がさかんだということは，Ａさんの町は［　Z　］ところに位置しているのですね。ところで，Ａさんの町の特色は何ですか。

生徒Ａ：私の町の特色は，<u>ⓒ昼夜間人口比率が高いこと</u>です。昼夜間人口比率というのは，夜間人口を100としたときの昼間人口の割合のことです。

生徒Ｂ：表を見ると，秋田県内にある九つの町の平均よりも，かなり高いですね。

(1) 下線部ⓐと県境を接している県を，一つ選んで記号を書きなさい。

ア　岡山　　**イ**　和歌山　　**ウ**　岐阜　　**エ**　滋賀

(2) 1960年代以降，日本で整備が急速に進んだ，［　X　］に入る適切な社会資本を書きなさい。また，［　X　］の整備による産業の特色として適切なものを，一つ選んで記号を書きなさい。

ア　ニュータウンの建設　　**イ**　産業の空洞化

ウ　工業の地方分散　　**エ**　太平洋ベルトの形成

(3) ［　Y　］にあてはまる土地利用を書きなさい。

(4) 次の**ア**～**エ**のうち，下線部ⓑが最もさかんな県を，一つ選んで記号を書きなさい。また，［　Z　］に入る，下線部ⓑが行われている地域の共通点を書きなさい。

ア　鹿児島　　**イ**　長野　　**ウ**　新潟　　**エ**　埼玉

(5) 下線部ⓒは，表の数値にも表れている。**二つ**の数値をあげて，下線部ⓒを示しなさい。

表　久御山町と秋田県内の町の比較

項目＼町	久御山	秋田県内
面積（km²）	14	183
総人口（人）	16 241	10 986
事業所数	1 705	523
従業員数（人）	25 588	3 748
出荷額（億円）	1 819	95

※出荷額は製造品出荷額を表す。
秋田県内の数値は９町の平均値を表す。
（「データでみる県勢」2013年版から作成）

3 次の**資料**は，歴史の移り変わりを考えるために，ある生徒が各時代の**主なできごと**と**特色**をまとめたものであ

(1) **主なできごと**に関連した問題である。

① 下線部㋐の西暦年は何世紀か。また，その世紀は西暦何年までか。それぞれ数字を書きなさい。

② 下線部㋑の目的を，一つ選んで記号を書きなさい。

ア 政治の心構えを説く
イ 大陸の進んだ文化を取り入れる
ウ 国が土地と人民を直接支配する
エ 能力や功績のある人物を役人に取り立てる

③ 下線部㋒のうち，［ あ ］にあてはまる，貴族や寺社が所有していた土地の名称を書きなさい。

④ 次は，［ い ］に入るできごとの影響を，年代の古い順に並べたものである。［ a ］～［ d ］にあてはまるできごとを，**ア**～**エ**から一つずつ選んで記号を書きなさい。

- ［ a ］ののち，幕府が西国にも勢力を伸ばした
- ［ b ］ののち，御家人の幕府への不満が高まった
- ［ c ］ののち，幕府に政治の権限が集中した
- ［ d ］ののち，幕府の支配力がおとろえた

ア 応仁の乱　**イ** 承久の乱
ウ 南北朝の争乱　**エ** 元寇

⑤ ［ う ］には，**近世**の**特色**に示した三人の人物が行った政策が入る。あてはまる政策を一つずつ選んで，年代の古い順に記号を書きなさい。

ア 参勤交代を制度として定める　**イ** 刀狩を行う
ウ 治安維持法を定める　**エ** 御成敗式目を定める
オ 城下で楽市・楽座を行う

⑥ 下線部㋓のうち，群馬県富岡につくられた工場において生産されていたものを，一つ選んで記号を書きなさい。

ア 綿糸　**イ** 船　**ウ** 生糸　**エ** 鉄鋼

⑦ ［ え ］に入る人物を，一人選んで記号を書きなさい。

ア 野口英世　**イ** 井原西鶴
ウ 十返舎一九　**エ** 芥川龍之介

⑧ 下線部㋔の直接のきっかけとなった東アジアでおきたできごとと，背景にあった国際情勢を書きなさい。

資料

世紀	時代		主なできごと
十二世紀ごろまで	弥生・平安など	**原始・古代**	・㋐239年，卑弥呼が魏に使いを送る ・聖徳太子が㋑冠位十二階の制度を定める ・墾田永年私財法によって㋒私有地が増える
十六世紀ごろまで	鎌倉など	**中世**	・地頭と［ あ ］の領主との間で争いが増える ［ い ］ ・雪舟が水墨画を大成する ・お伽草子（とぎぞうし）がつくられる
十九世紀中ごろまで	江戸など	**近世**	・南蛮貿易が行われる ［ う ］ ・外国船打払令を出す ・清でアヘン戦争がおこる ・日米修好通商条約を結ぶ
二十世紀前半まで	明治など	**近代**	・㋓官営模範工場をつくる ・地租改正を行う ・条約改正を実現する ・［ え ］が多くの短編小説を発表する ・普通選挙法が成立する
現在まで	昭和など	**現代**	・ポツダム宣言を受諾する ・農地改革を行う ・サンフランシスコ平和条約を結ぶ ・㋔特需景気がおこる ・国連のＰＫＯに参加する

である。これと図や表を見て，(1)，(2)の問いに答えなさい。

特色
・稲作が広まると，ⓐ社会は大きく変化した。 ・大和政権が，大陸の制度を取り入れて，天皇中心の国づくりを進めたが，やがて，［ A ］。
・幕府が，土地を仲立ちとする主従関係のもとに，武家中心の国づくりを進めたが，やがて，［ B ］。文化の面では，［ C ］が生まれた。
・織田信長，豊臣秀吉，徳川家光らが，社会のしくみを改革しながら，天下統一を進めた。やがて，経済が発達し，秋田でも［ D ］など，［ E ］。
・政府が，ⓑ大きな改革を次々に行い，新しい国づくりを進めた。やがて，大衆にもデモクラシーの思想が広まり，秋田でも［ F ］など，［ G ］。
・政府が，ⓒ大きな改革を次々に行い，新たな社会のしくみを整えた。やがて，科学技術などの発展により国際社会での役割が大きくなった。

(2) **特色**に関連した問題である。

① 下線部ⓐの内容として適切なものを，**二つ**選んで記号を書きなさい。

ア 貧富や身分の差が生まれる　**イ** 定期市が各地でさかんになる
ウ 貨幣経済が農村まで広まる　**エ** 小さな国々による戦いが増える

② ［ A ］と［ B ］に入る適切な時代の様子を，一つずつ選んで記号を書きなさい。

ア 地方の武士や民衆が力を伸ばし，下剋上の風潮が広がった
イ 開国後におきた世直し一揆などにより，幕府の権威がゆらいだ
ウ 国家総動員法で物資などが統制され，国民の生活が苦しくなった
エ 律令制の変化や武士の台頭により，朝廷や貴族の力は弱まった

③ ［ C ］に入る適切な文化の特色を，**中世**の**主なできごと**や図から読みとり，一つ選んで記号を書きなさい。

ア 豪華で力強い文化
イ 国際色豊かな仏教文化
ウ 現代につながる生活文化
エ 西洋の文明を取り入れた文化

図

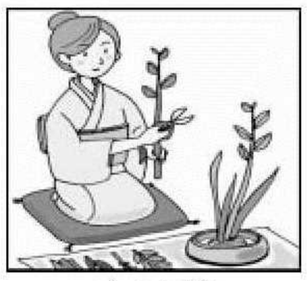
生け花

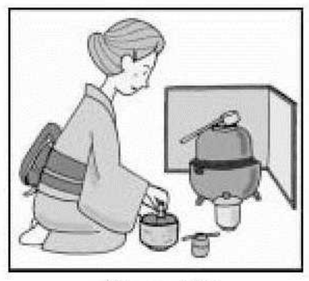
茶の湯

④ ［ D ］～［ G ］に入る適切な内容を，［ D ］と［ F ］には，**ア**～**エ**から，［ E ］と［ G ］には，**カ**～**ケ**から，一つずつ選んで記号を書きなさい。

ア 東北で最初のメーデーが行われる	**カ** 有力な武士団が対立した
イ 北前船で年貢米を上方の蔵屋敷に運ぶ	**キ** 社会運動が活発になった
ウ 後三年の役という大きな戦乱がおこる	**ク** 高度経済成長が続いた
エ 秋田湾地区が新産業都市に指定される	**ケ** 水上の輸送路も発達した

⑤ 次の表は，生徒が下線部ⓑとⓒを比べて作成したものである。［ X ］に入る適切な内容と，［ Y ］にあてはまる語を書きなさい。ただし，［ X ］には同じ内容，［ Y ］には同じ語が入る。

表

項目＼下線部	ⓑ	ⓒ
国際情勢や日本の状況	19世紀前半，近代化した欧米の列強諸国が，資源や市場などを求めて，［ X ］していた。	20世紀中ごろ，資源などを求めて，［ X ］した日本は，敗戦後，連合国の占領下におかれていた。
主なねらい	国の［ Y ］している状態を保つとともに，国際的な地位を向上させる。	国の［ Y ］を回復するとともに，平和で民主的な国をつくる。

4 次の資料１～資料４は，各班が企業に関する発表を行うために作成したものである。これらと図や表を見て，(1)～(10)の問いに答えなさい。

資料１

○企業に関する主なお金の流れ

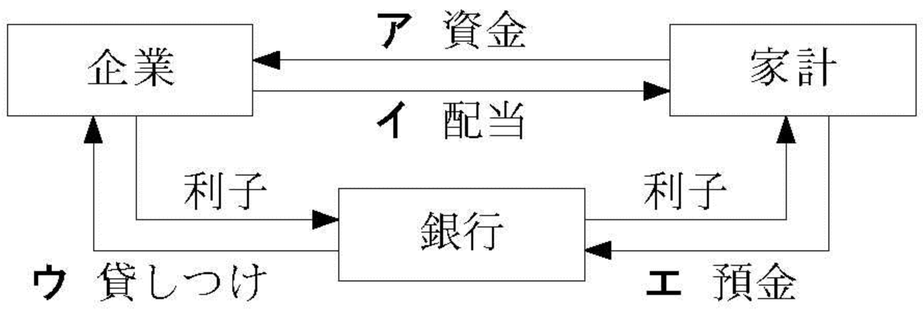

○企業が納める主な税金

・企業は，家計と同じ税金の他に［ あ ］などの税金を納めている。

● １班が調べて分かったこと

・［ あ ］の比較

日本の税率は，日本企業の進出数が多い東南アジアの国々に比べて高い。

＜各国の税率＞

日本(34.6%)，ベトナム(25.0%)
タイ(20.0%)，シンガポール(17.0%)

(平成25年度財務省資料などから作成)

資料２

○消費者問題と行政機関の主な取り組み

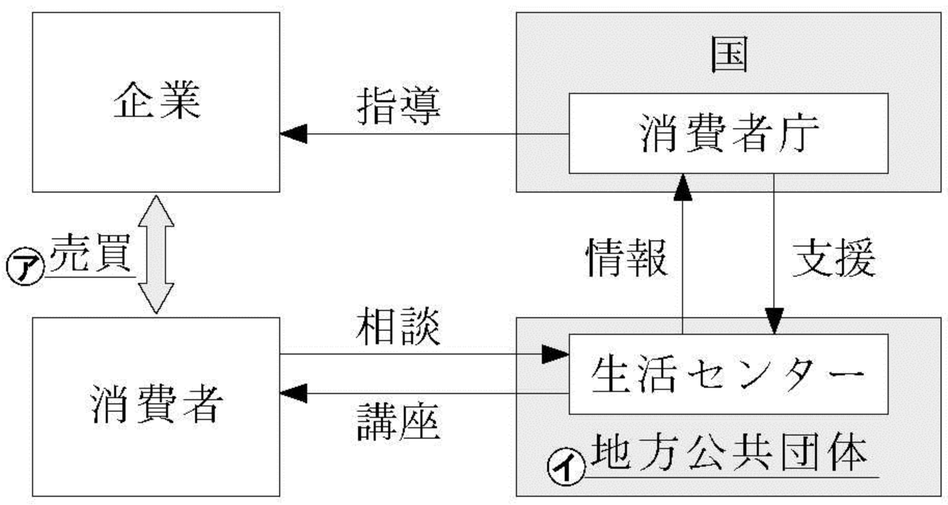

● ２班が調べて分かったこと

・図１から読みとれる消費者問題の状況

相談の総件数と高齢者の相談割合の推移に，秋田県の状況が表れている。

・秋田県生活センターが実施した講座

2011年度に㋒実施した講座のうち，約20%は，高齢者を対象に行っていることが分かった。

資料３

○勤労についての憲法の主な条文

・「すべて国民は，勤労の［ い ］を有し，［ う ］を負ふ。」

○雇用についての考え方(例)

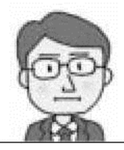

労働組合 ⟺ 経営者
対立

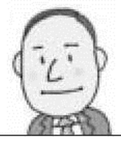

非正規雇用を減らし，正規雇用を増やしてもらいたい。

非正規雇用にも利点があり，正規雇用にも課題がある。

● ３班が調べて分かったこと

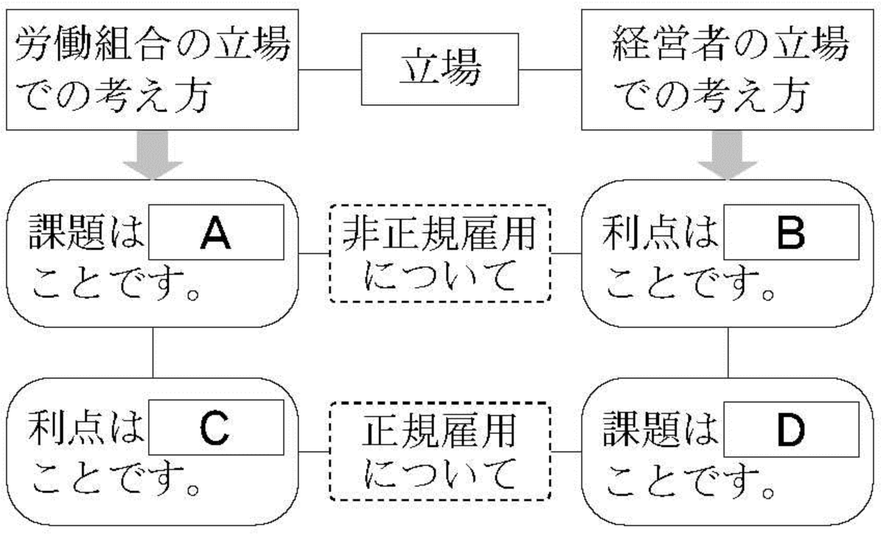

資料４

○経営の方針案と法律案の比較

・案が実行されるまでの過程を，下の二つの図にまとめ，共通点を考えた。

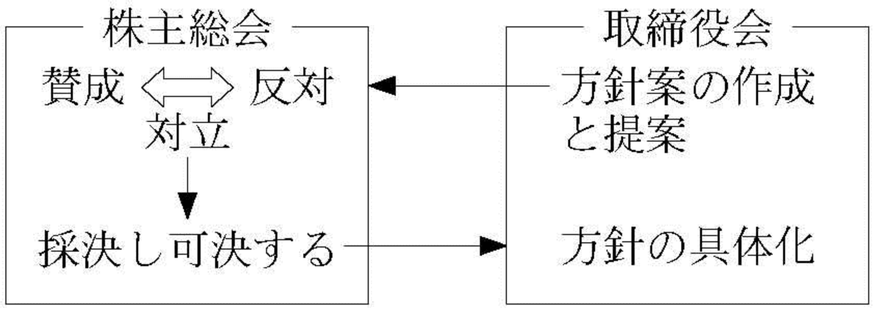

＜方針案＞

● ４班が調べて分かったこと

・採決の前には，十分に話し合う。
・採決では，多数決を行うことが多い。

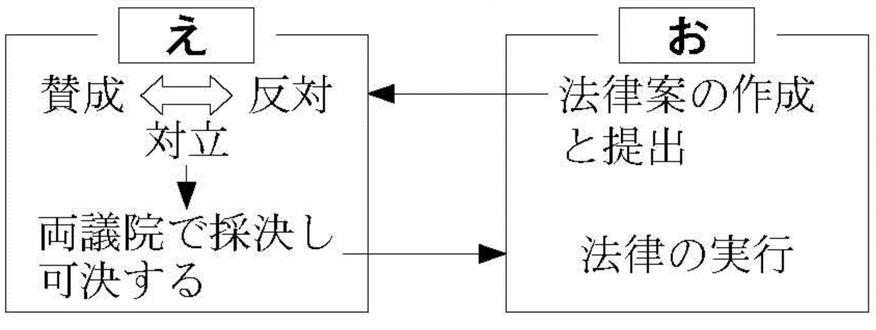

＜法律案＞

(1) 資料１の**ア**～**エ**から，直接金融にあてはまるお金の流れを示すものを，**二つ**選んで記号を書きなさい。

(2) 資料１の［ **あ** ］にあてはまる税金を，一つ選んで記号を書きなさい。ただし，［ **あ** ］には同じ語が入る。

ア　相続税　　**イ**　法人税　　**ウ**　所得税　　**エ**　消費税

(3) 資料２の下線部㋐が公正に行われるよう，国が企業に対して求めている内容として適切なものを，**二つ**選んで記号を書きなさい。

ア　安全な商品を生産すること　　**イ**　商品の流通を合理化すること

ウ　商品の売り上げをのばすこと　　**エ**　商品の情報を正確に表示すること

(4) 資料２の下線部㋑が，国から自立し，地域の状況に応じた政治を行うことを何というか，書きなさい。

(5) 資料２の下線部㋒に，影響を与えている秋田県の状況を，図１の件数と割合の推移を関連づけて書きなさい。

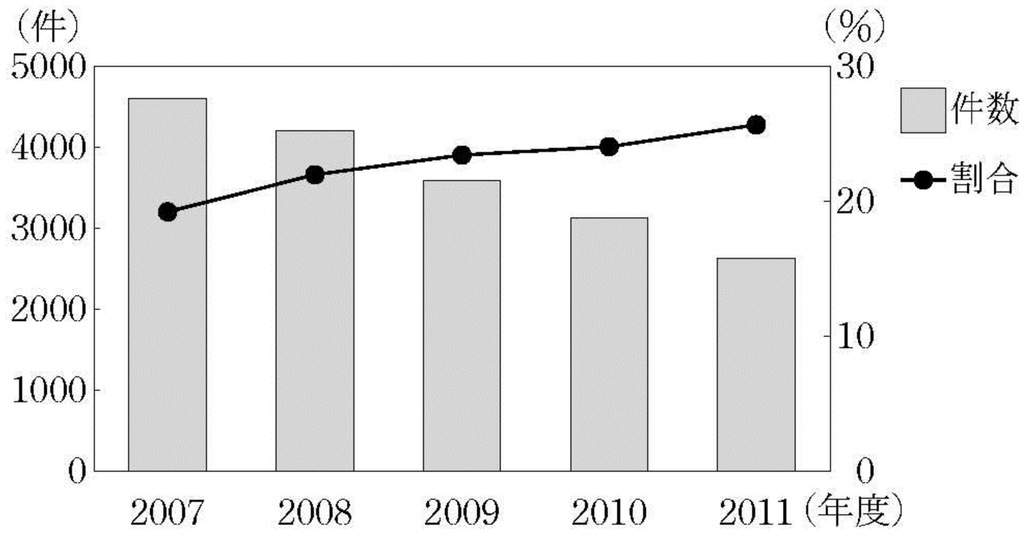

図１ 消費者問題の相談件数と高齢者の*相談割合

*相談割合は総件数に占める高齢者の相談件数。

(平成24年度「秋田県生活センター事業概要」などから作成)

(6) 資料３の［ **い** ］と［ **う** ］にあてはまる語を，それぞれ書きなさい。

(7) 資料３の［ A ］～［ D ］に入る適切な内容を，一つずつ選んで記号を書きなさい。

ア　安定した収入を得にくい　　**イ**　仕事に役立つ知識や技能を身につけやすい

ウ　社員教育に費用がかかる　　**エ**　必要な時期に必要な人材を確保しやすい

(8) 資料４の［ **え** ］と［ **お** ］にあてはまる機関の名称を，それぞれ書きなさい。

(9) 次の**意見Ⅰ**は，４班が，資料４をもとに多数決と全員一致を比較して考えたものである。**意見Ⅰ**の下線部の内容を，次の語を用いて書きなさい。〔 **一定** 〕

意見Ⅰ：多数決の長所は，効率のよさであり，全員一致の長所は，結果の公正さである。

(10)

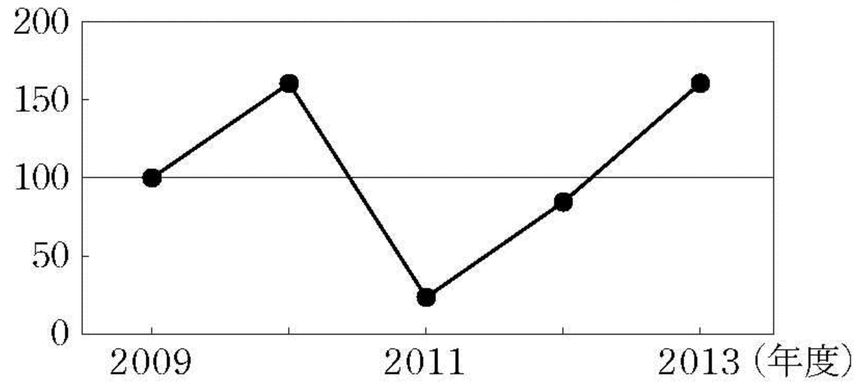

次の**意見Ⅱ**は，４班のある生徒が，表の**案１**と**案２**を比較して考えたものである。［ X ］に入る，**案２**の社会貢献の特色を，図２から読みとれることと関連づけて書きなさい。

意見Ⅱ：私が取締役ならば，**案２**を提案する。なぜなら，**案１**に比べて［ X ］からである。

表　社会貢献についての方針案

案１	研究所を建設し，全国の主要な河川の環境の浄化について，先進的な研究開発を行う。
案２	週末ごとに，各工場の周辺の住民と一緒に地域を流れる河川の清掃活動を行う。

図２　ある企業の利潤の動き

※2009年度の利潤を100とした場合。